CHỦ ĐỀ 13

LÀM QUEN VỚI YẾU TỐ THỐNG KÊ XÁC SUẤT

BÀI 65: BIỂU ĐỒ TRANH

FeistyForwarders_0968120672

KHÁ M PHÁ

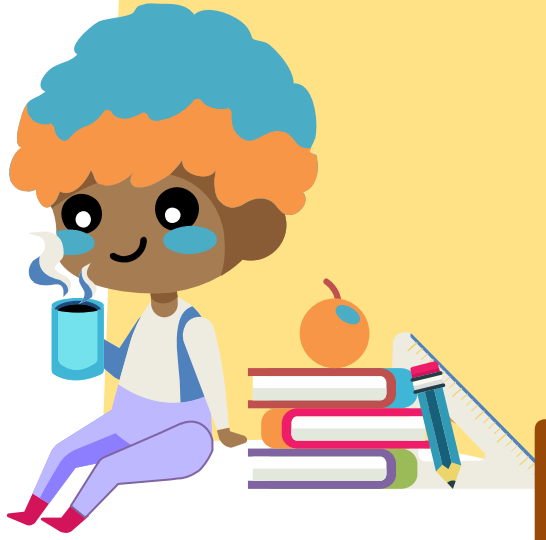

FeistyForwarders_0968120672

Khám phá

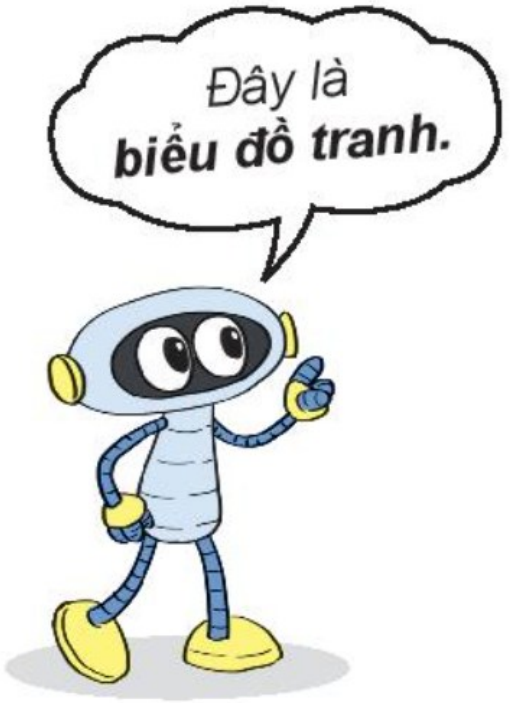

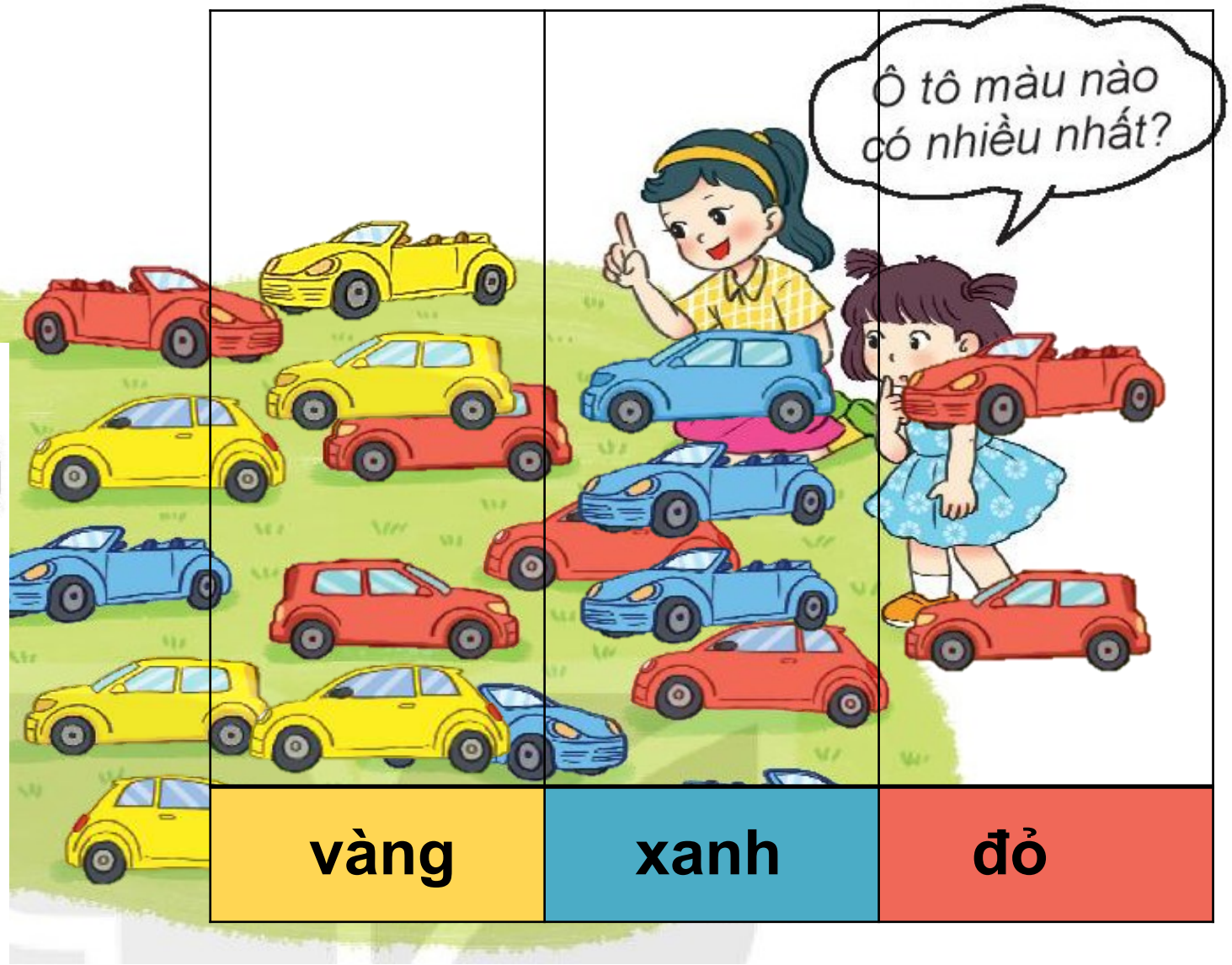

FeistyForwarders_0968120672

Khám phá

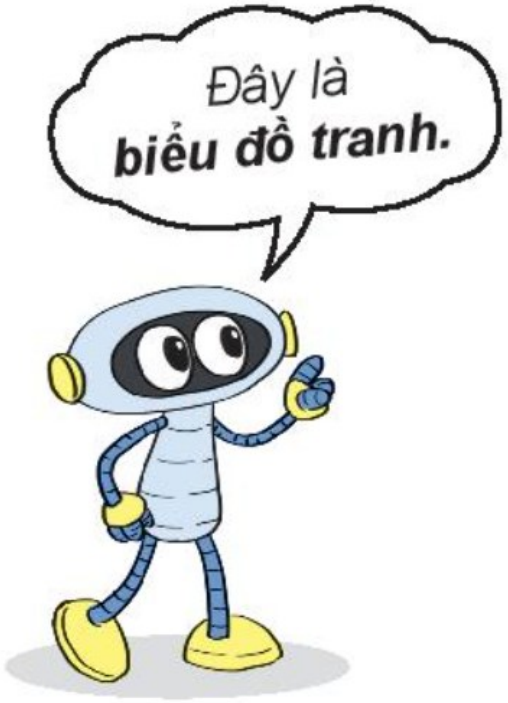

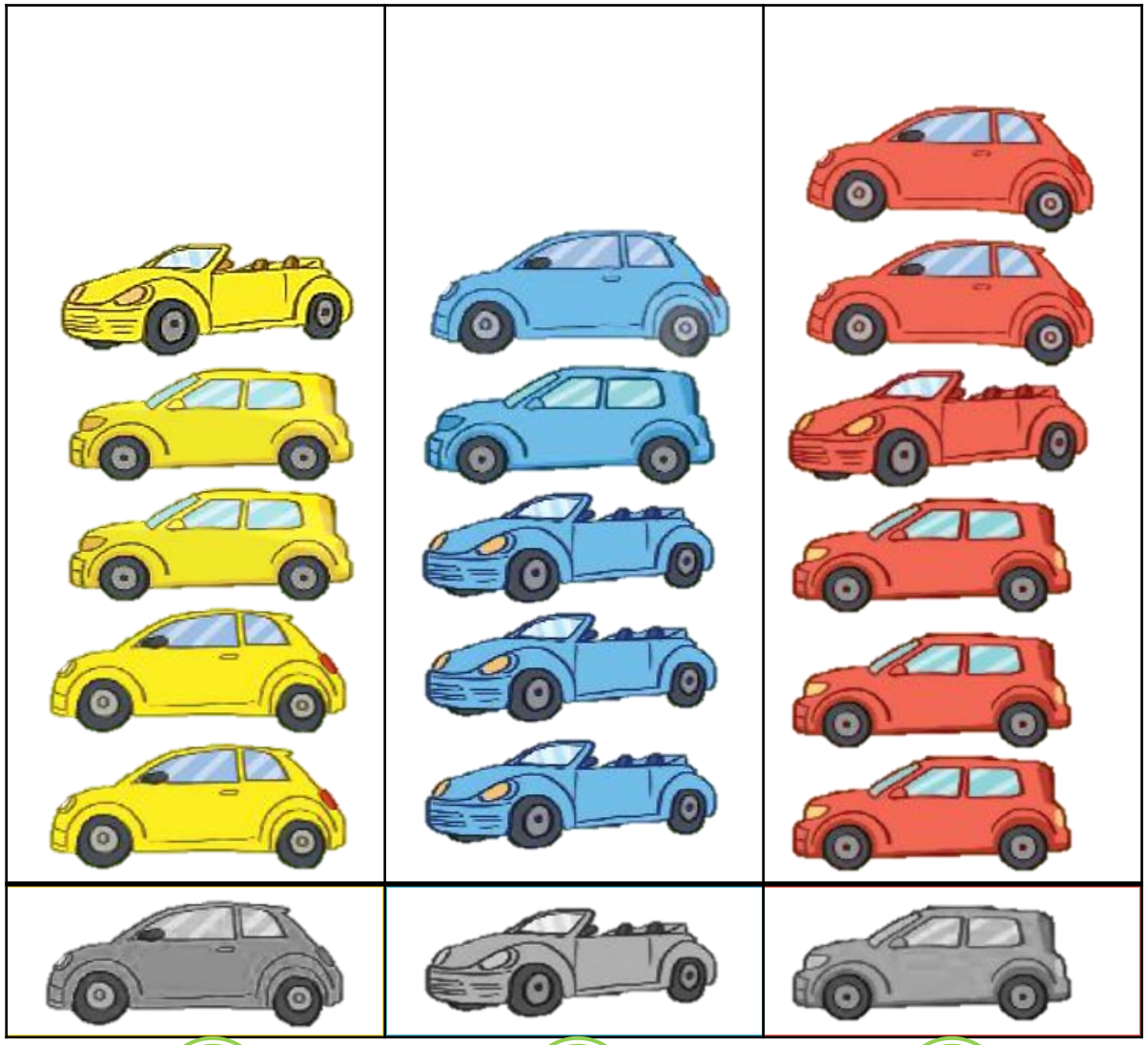

1 2 3

FeistyForwarders_0968120672

HOẠT ĐỘNG

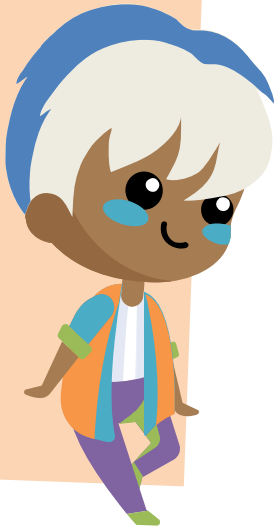

FeistyForwarders_0968120672

hoạt động

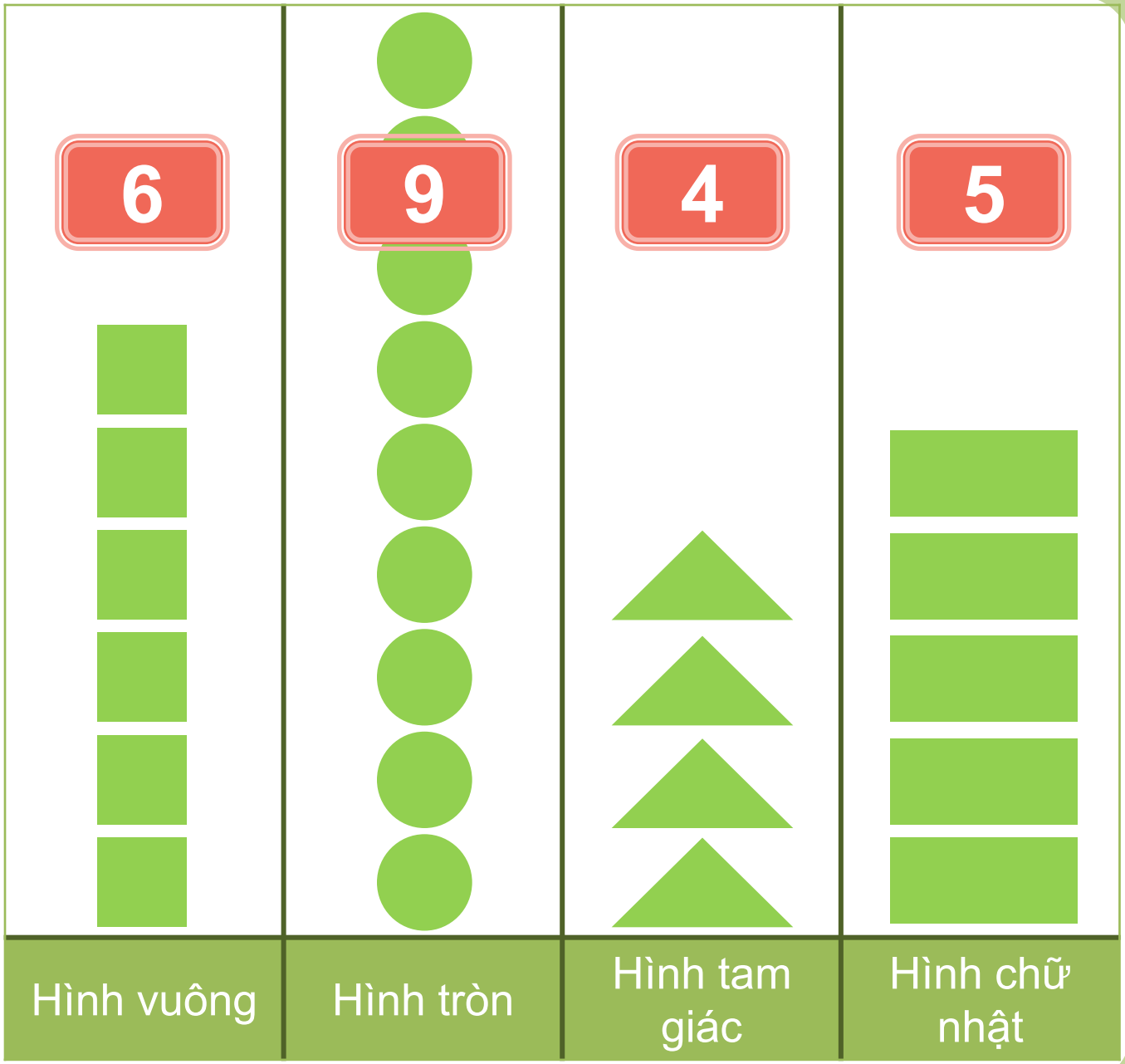

Hình nào có ít nhất?

1 Quan sát biểu đồ rồi trả lời câu hỏi

a. Mỗi loại có bao nhiêu hình?

b. Hình nào có nhiều nhất?

FeistyForwarders_0968120672

2 Quan sát biểu đồ rồi trả lời câu hỏi

SỐ BÔNG HOA ĐÃ NỞ TRONG VƯỜN

Hoa hồng	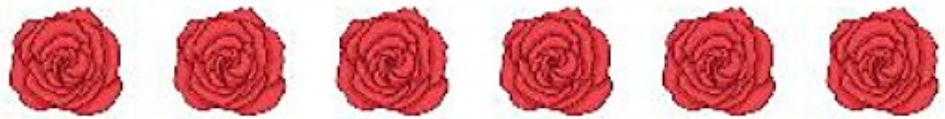	6
Hoa cúc	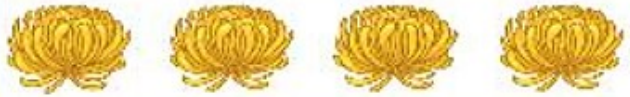	4
Hoa đồng tiền	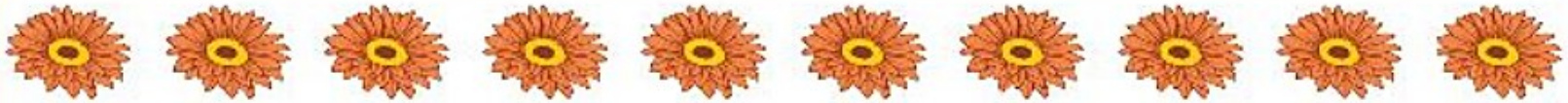	10

b. Có tất cả số bông là:

6 + 4 + 10 = 20 (bông)

Đáp số: 20 bông

c. Hoa Hồng nhiều hơn hoa cúc số bông là:

6 – 4 = 2 (bông)

Đáp số: 2 bông

FeistyForwarders_0968120672

LUYỆN TẬP

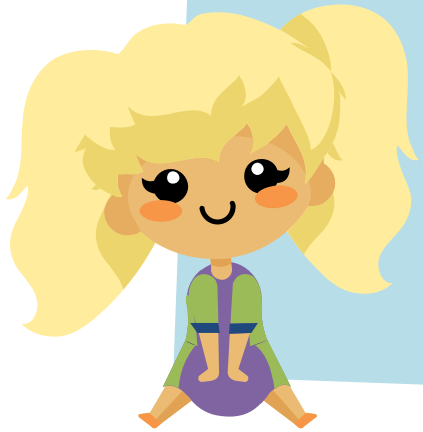

FeistyForwarders_0968120672

luyện tập

1 Cho biểu đồ sau:

a. Số ?

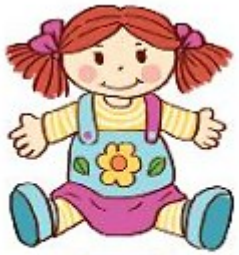

6

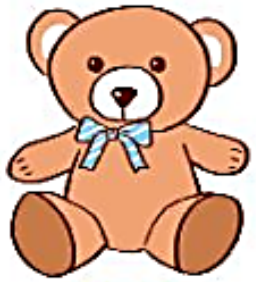

4

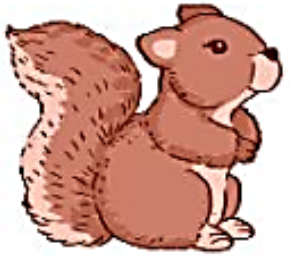

6

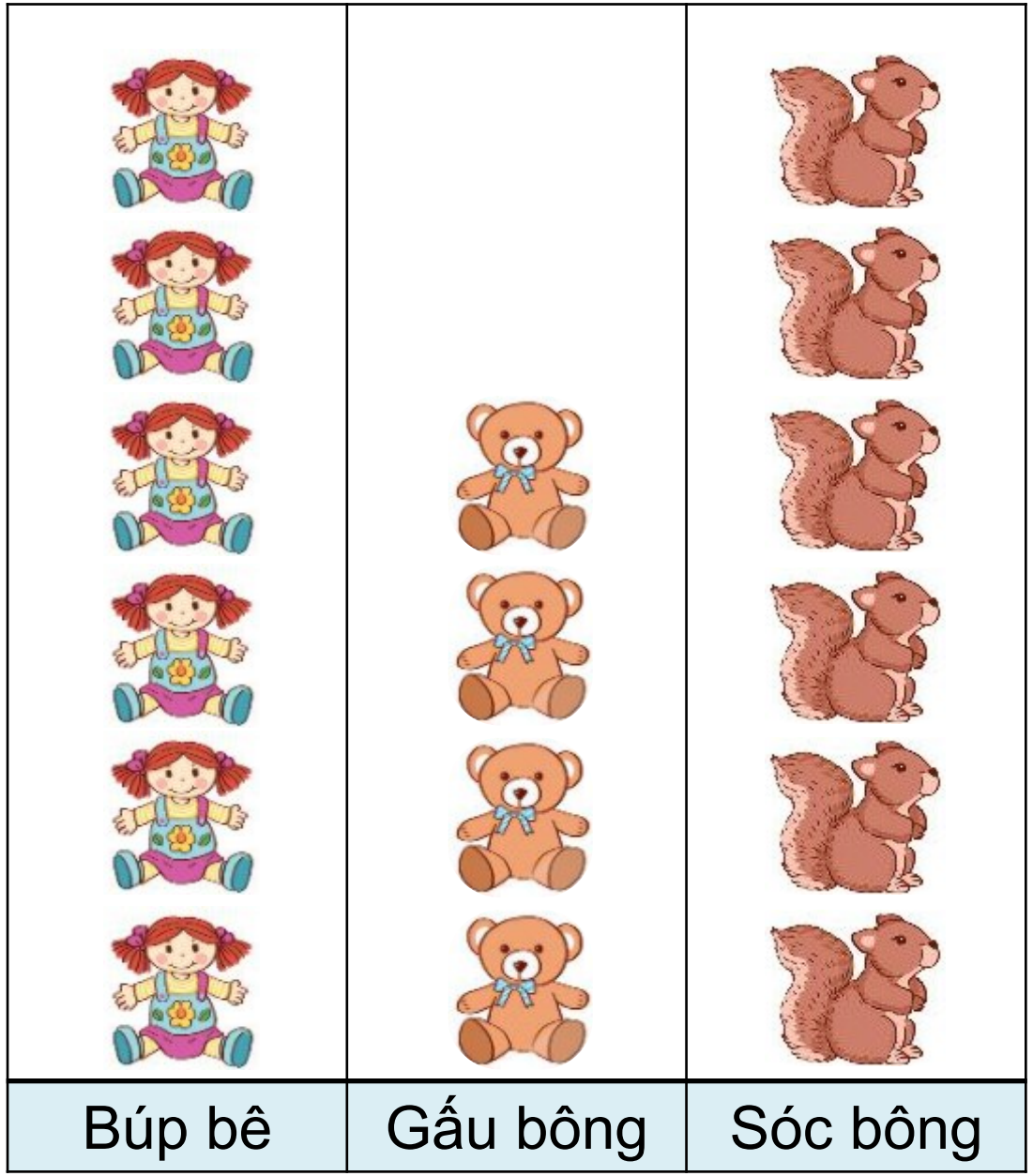

FeistyForwarders_0968120672

luyện tập

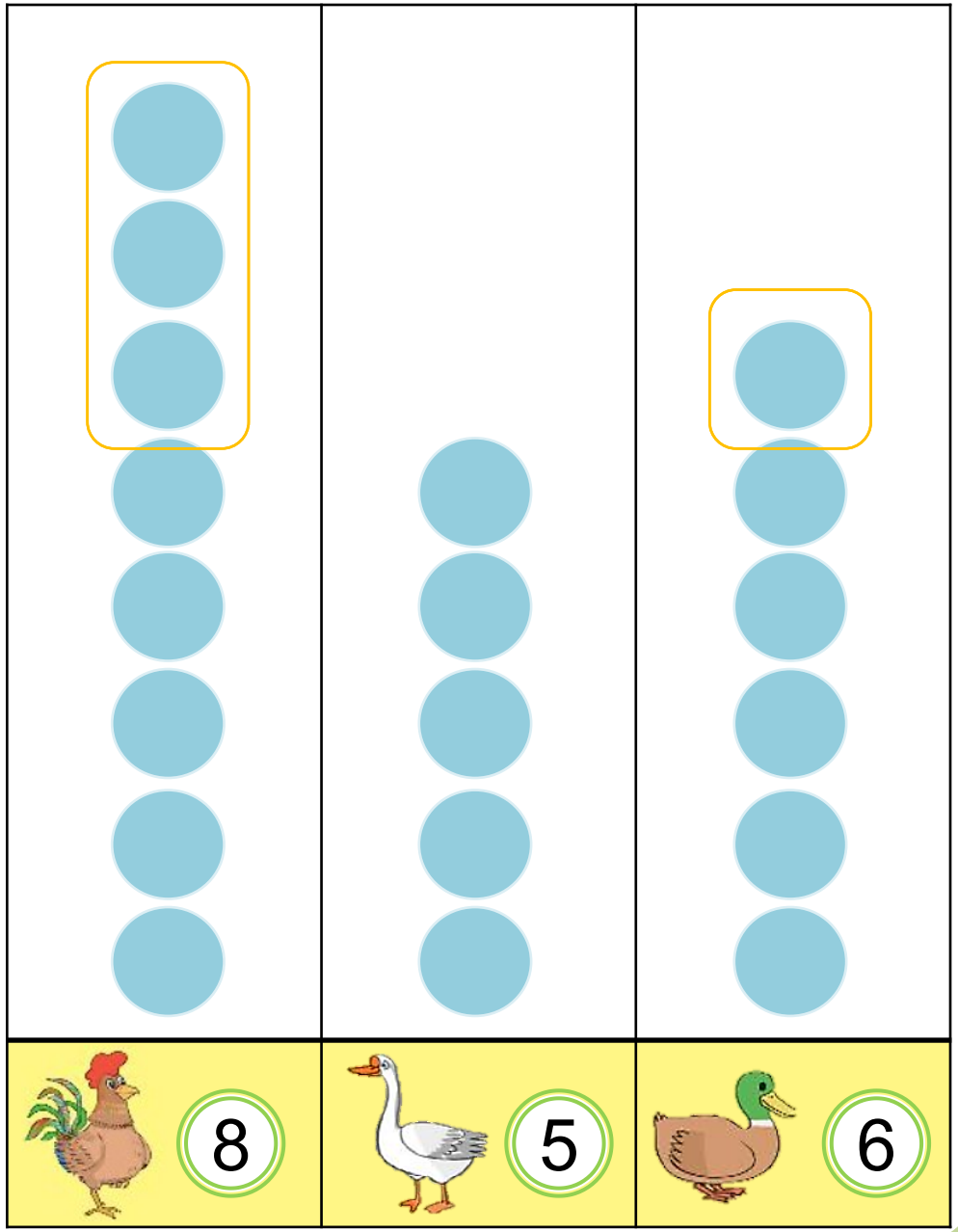

2 Biểu đồ sau biểu thị số gà, số ngỗng, số vịt có trên sân

Gà nhiều hơn ngỗng bao nhiêu con?

Ngỗng ít hơn vịt bao nhiêu con?

FeistyForwarders_0968120672

luyện tập

3 Quan sát biểu đồ rồi trả lời câu hỏi

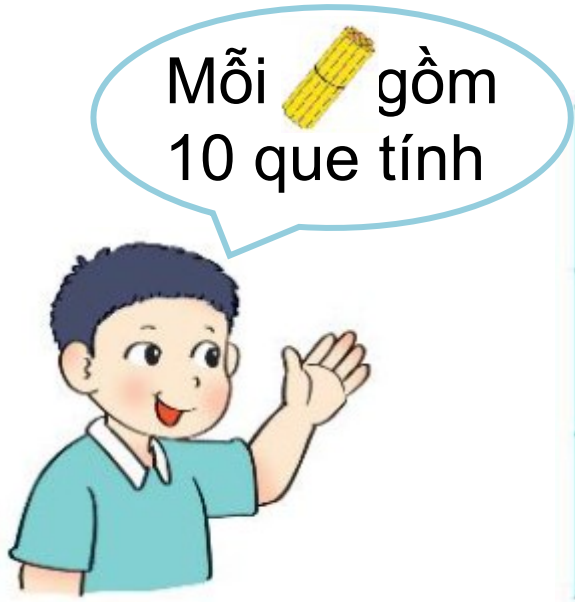

SỐ QUE TÍNH TRONG MỖI HỘP

Hộp A		40
Hộp B		80
Hộp C		60

Hộp nào nhiều que tính nhất?

Hộp nào ít que tính nhất?

FeistyForwarders_0968120672